ODITI Online Class

Mental Ability

By- *Md. Safig uddin*

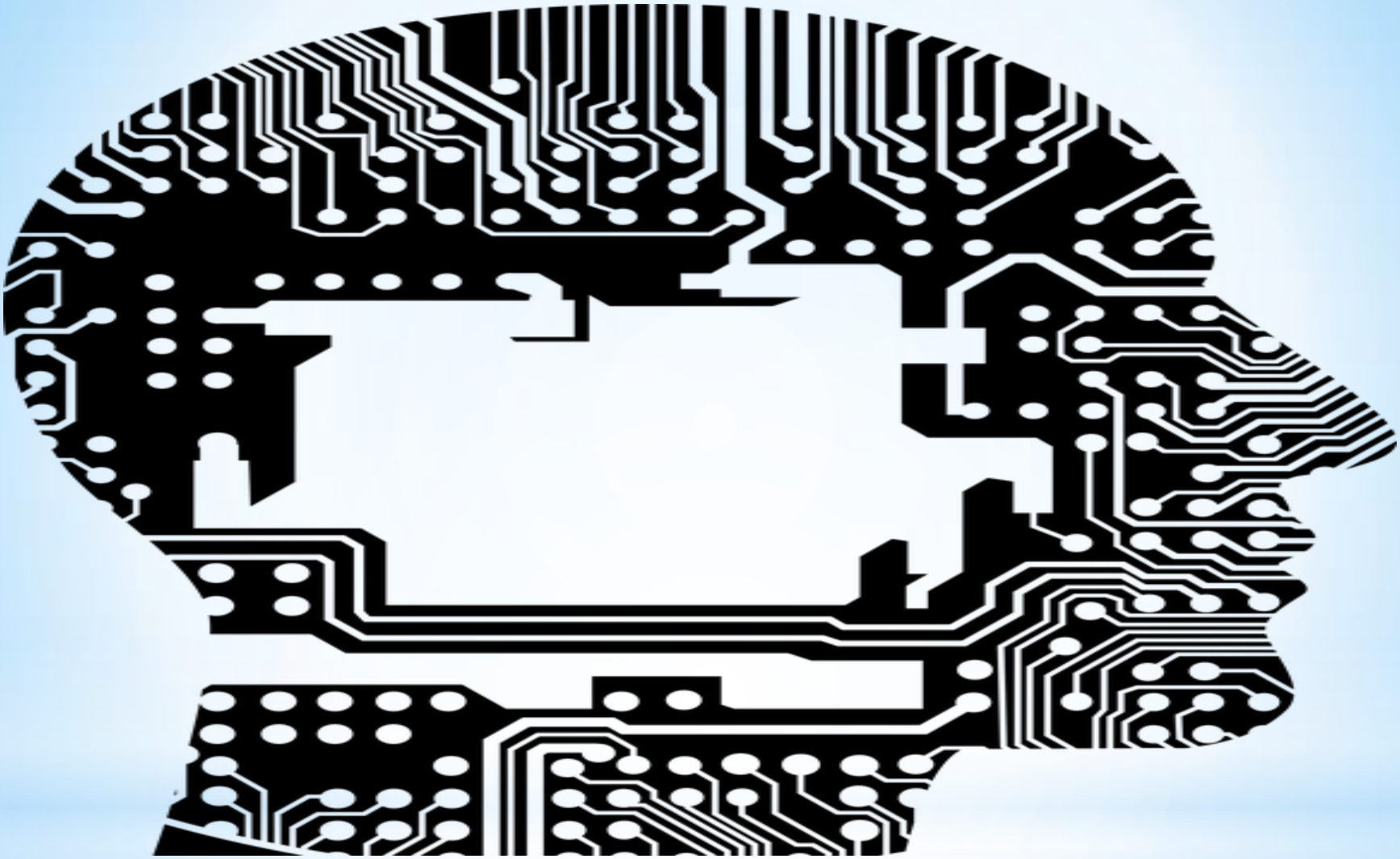

আজকের আলোচনায় যা যা থাকছে :-

- ত্রিভুজ , চর্তুভূজ প্রভৃতি চিত্রের সংখ্যা গণনা
- চিত্রযুক্ত সমস্যা

ত্রিভুজের সংখ্যা গণনা

1.

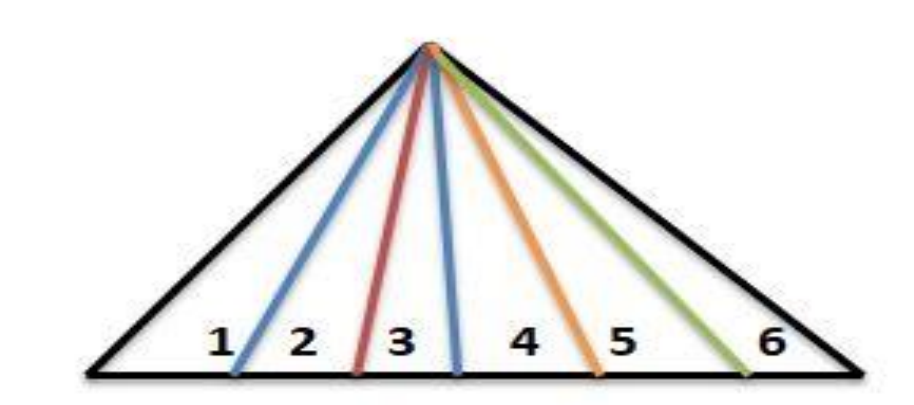

নিচের চিত্রে কতটি ত্রিভুজ আছে ?

ক.16 খ. 18 গ. 21 ঘ. 25

2.

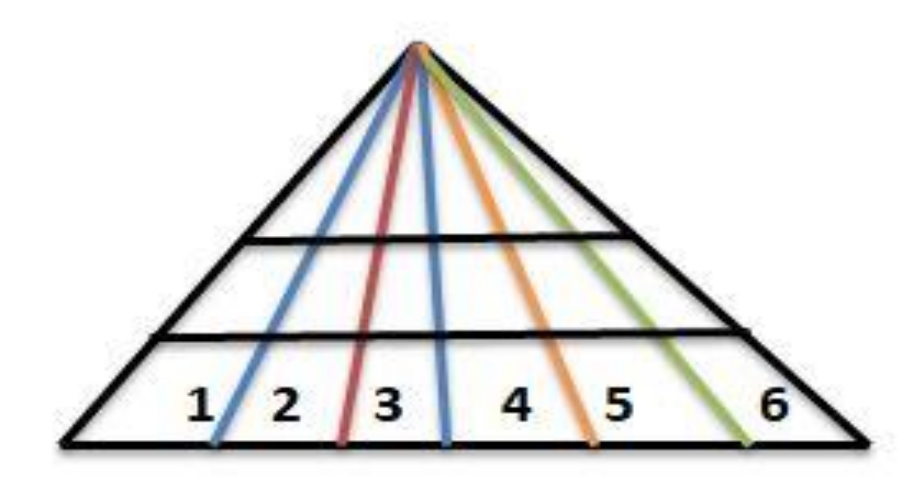

নিচের চিত্রে কতটি ত্রিভুজ আছে ?

ক.21 খ. 26 গ. 63 ঘ. 72

3.

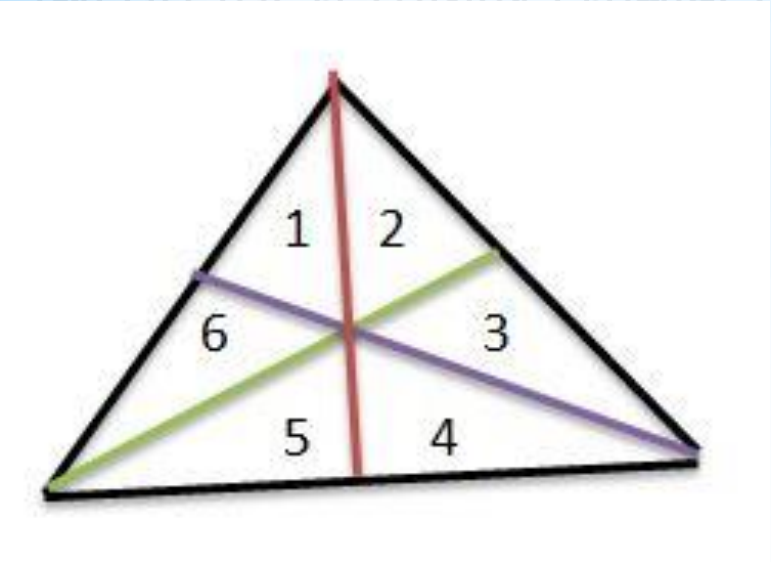

নিচের চিত্রে কতটি ত্রিভুজ আছে ?

ক. 12 খ. 14 গ.16 ঘ. 18

4.

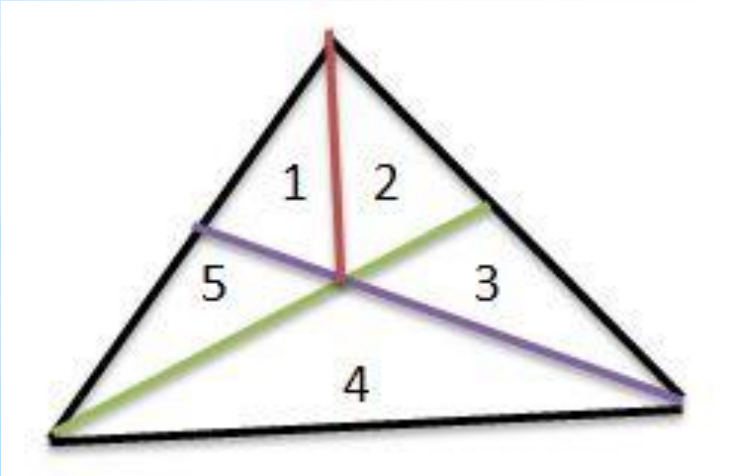

নিচের চিত্রে কতটি ত্রিভুজ আছে ?

ক. 12 খ. 14 গ.16 ঘ. 18

5.

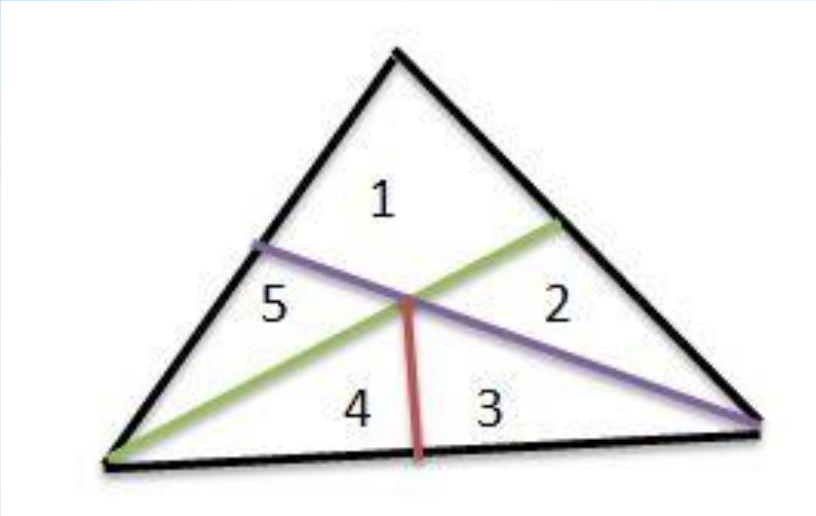

নিচের চিত্রে কতটি ত্রিভুজ আছে ?

ক. 10 খ. 12 গ.14 ঘ. 16

6 .

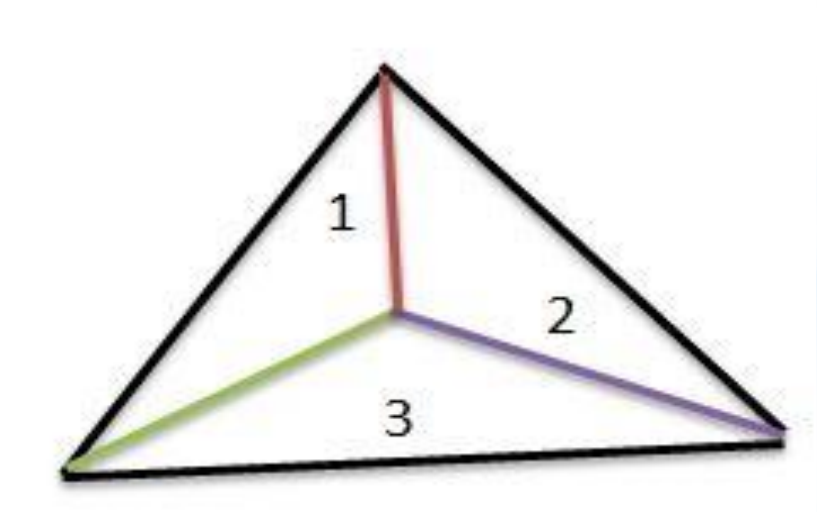

নিচের চিত্রে কতটি ত্রিভুজ আছে ?

ক. 4 খ. 5 গ.6 ঘ. 3

7.

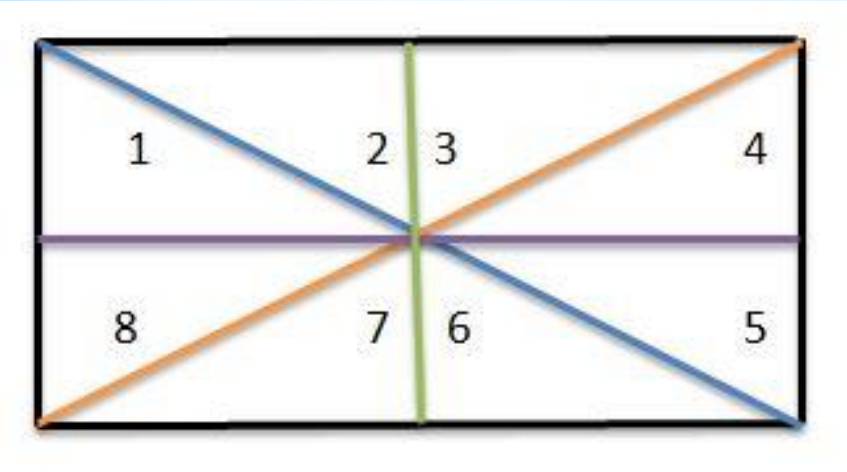

নিচের চিত্রে কতটি ত্রিভুজ আছে ?

ক. 18 খ. 12

গ.13 ঘ. 16

8.

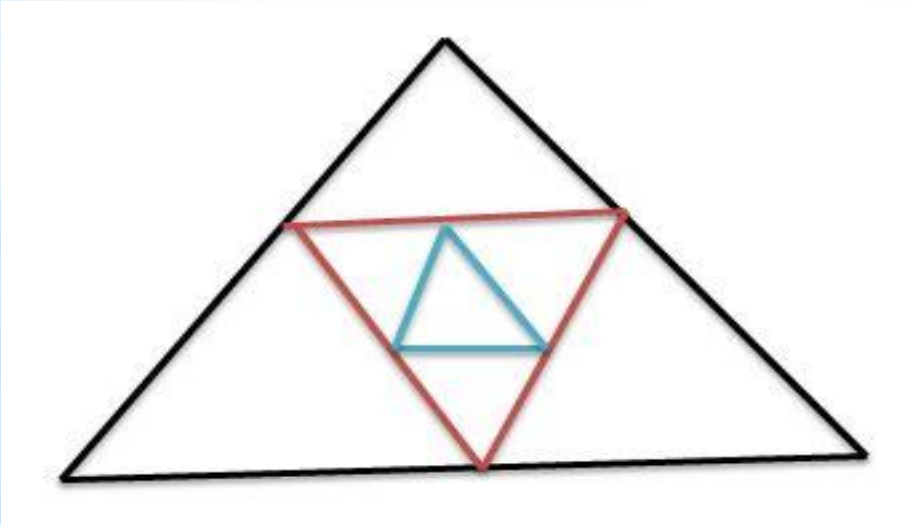

নিচের চিত্রে কতটি ত্রিভুজ আছে ?

ক. 5 খ. 9

গ.13 ঘ. 15

9.

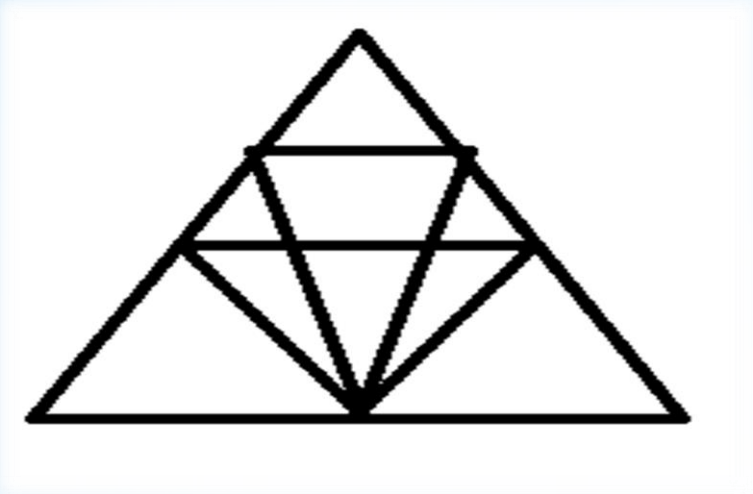

নিচের চিত্রে কতটি ত্রিভুজ আছে ?

ক. 18 খ. 16

গ.12 ঘ. 24

10.

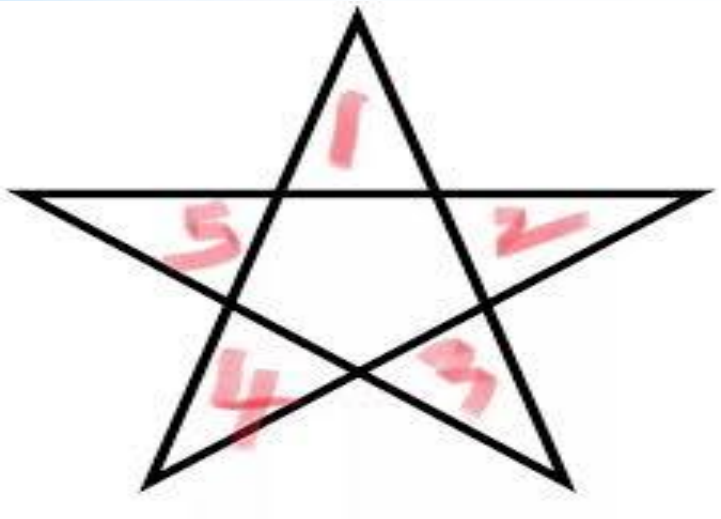

নিচের চিত্রে কতটি ত্রিভুজ আছে ?

ক. 5 খ. 15

গ.10 ঘ. 9

11.

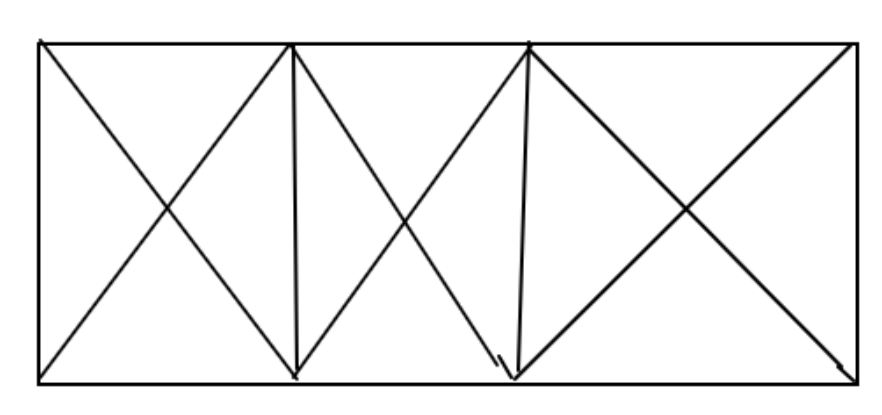

নিচের চিত্রে কতটি ত্রিভুজ আছে ?

ক. 16 খ. 20 গ.28 ঘ. 32

চর্তুভুজের সংখ্যা গণনা

12.

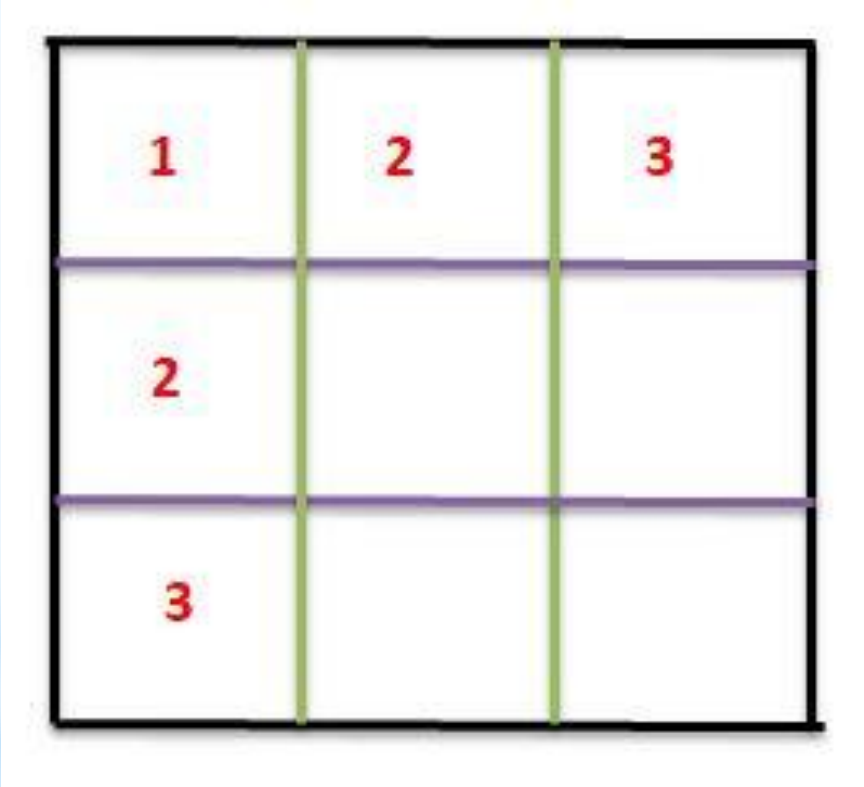

নিচের চিত্রে কতটি বর্গ, চর্তুভুজ এবং আয়ত আছে ???

ক. 16; 32; 16 খ. 14 ; 32; 22

গ. 14; 36 ; 22 ঘ. 14; 32 ;16

13.

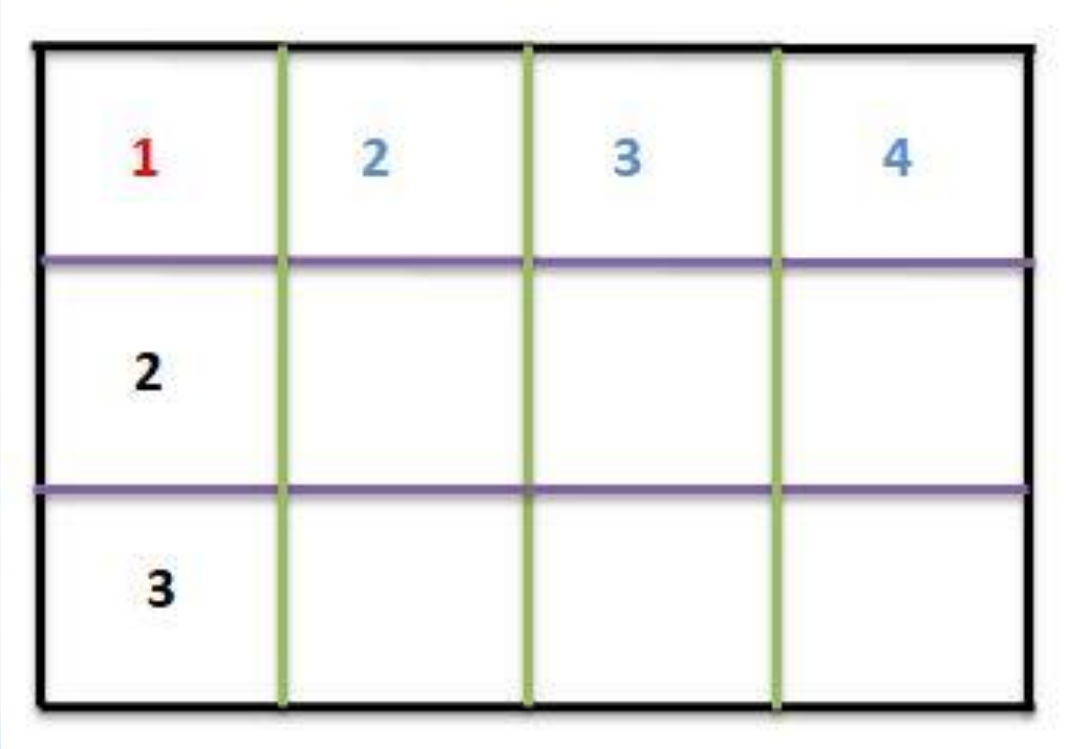

নিচের চিত্রে কতটি বর্গ আছে ???

ক. 16 খ. 20 গ.28 ঘ. 32

14.

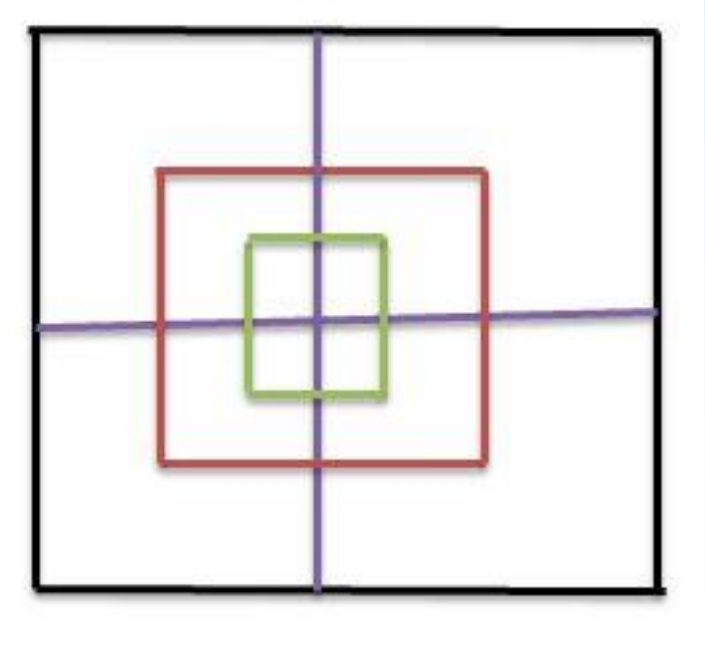

নিচের চিত্রে কতটি বর্গ আছে ???

ক. 15 খ. 19

গ.25 ঘ. 28

15.

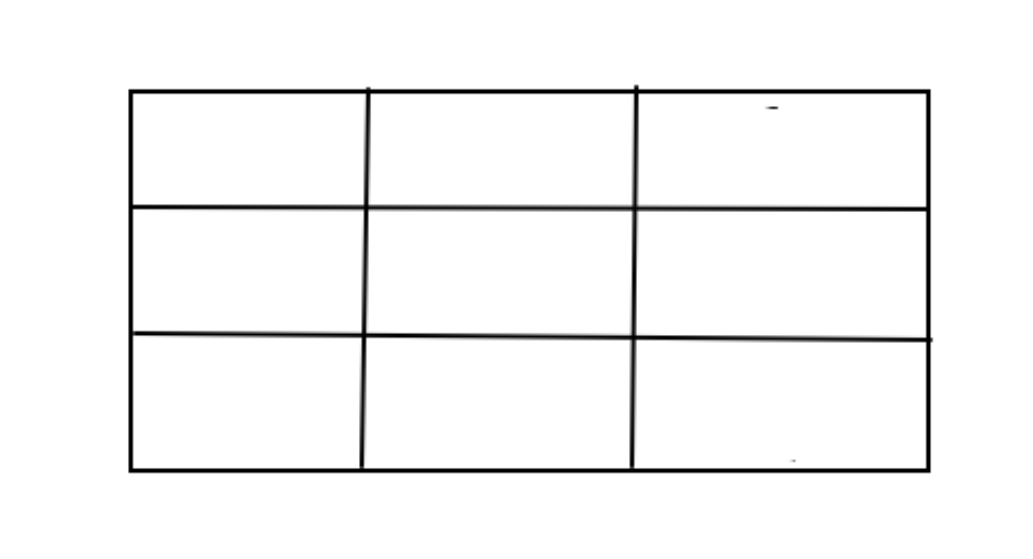

নিচের চিত্রে কতটি আয়ত আছে ???

ক. 32 খ. 36 গ.42 ঘ. 48

চিত্রযুক্ত সমস্যা

16. নিচের প্রশ্নবোধক (?) স্থানে কত হবে ?

A.

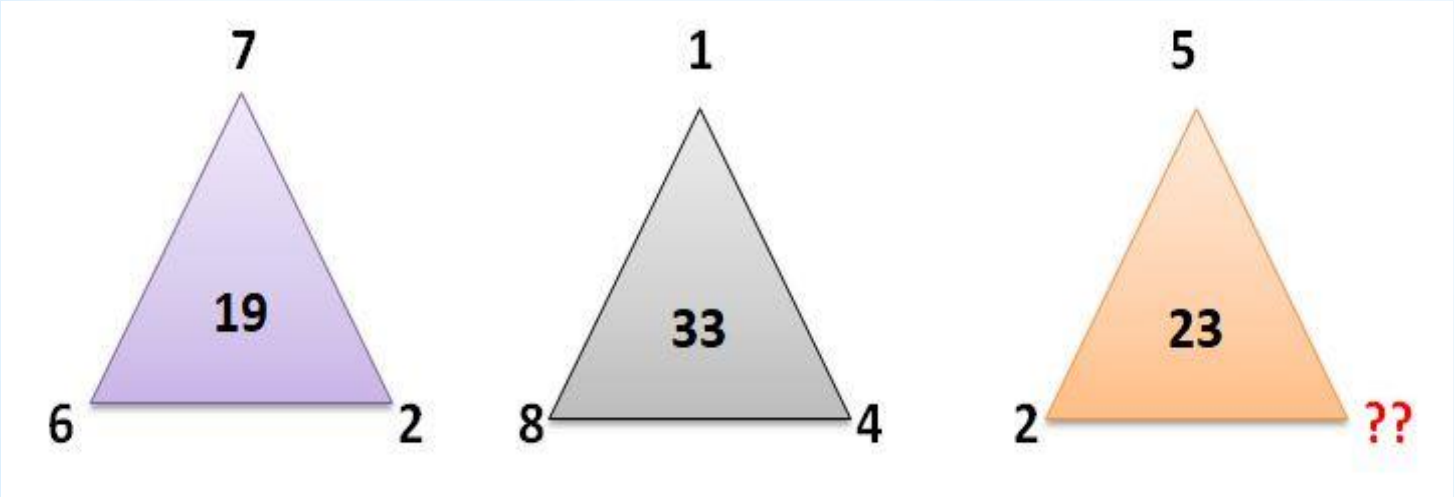

ক. 7 খ. 8 গ.9 ঘ. 11

B.

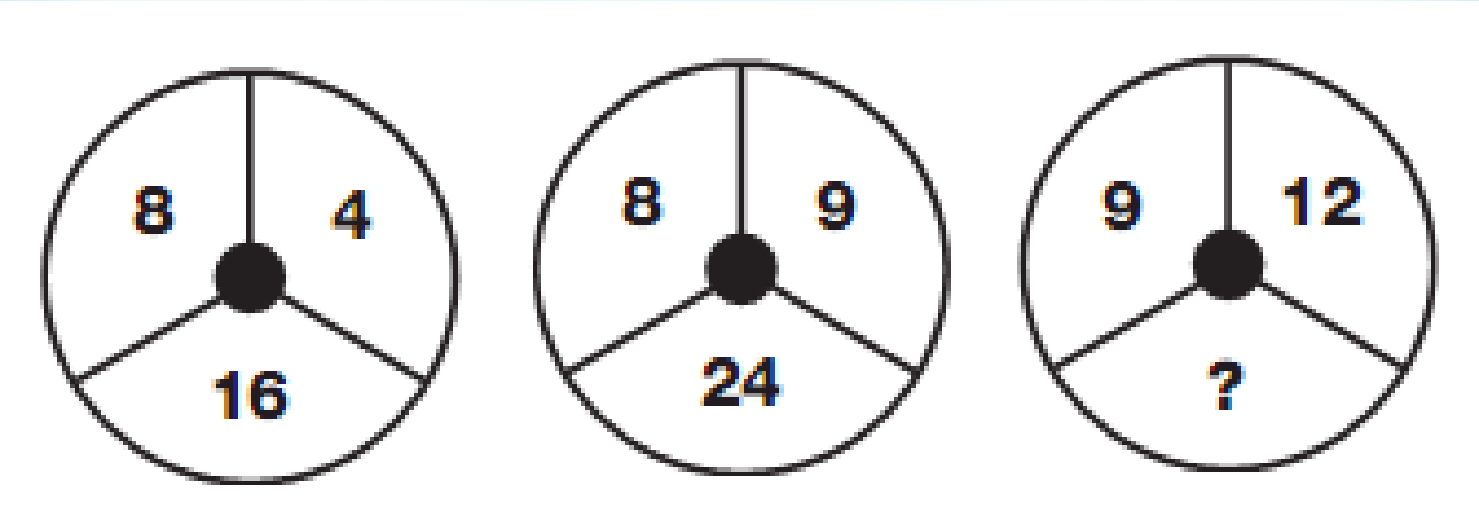

ক. 15 খ. 7 গ.27 ঘ. 30

C.

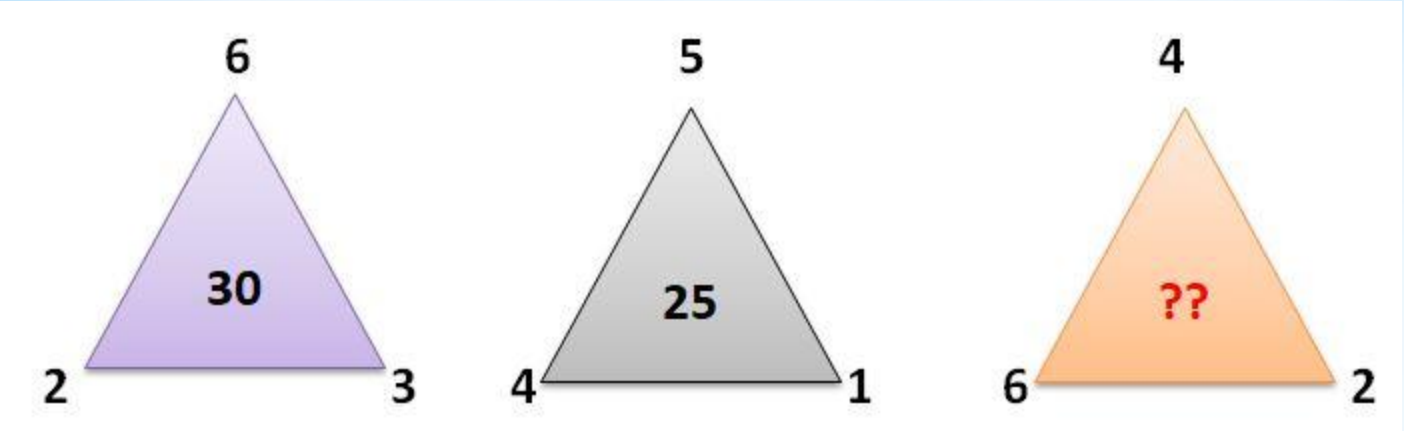

ক. 16 খ. 20 গ.28 ঘ. 32

D.

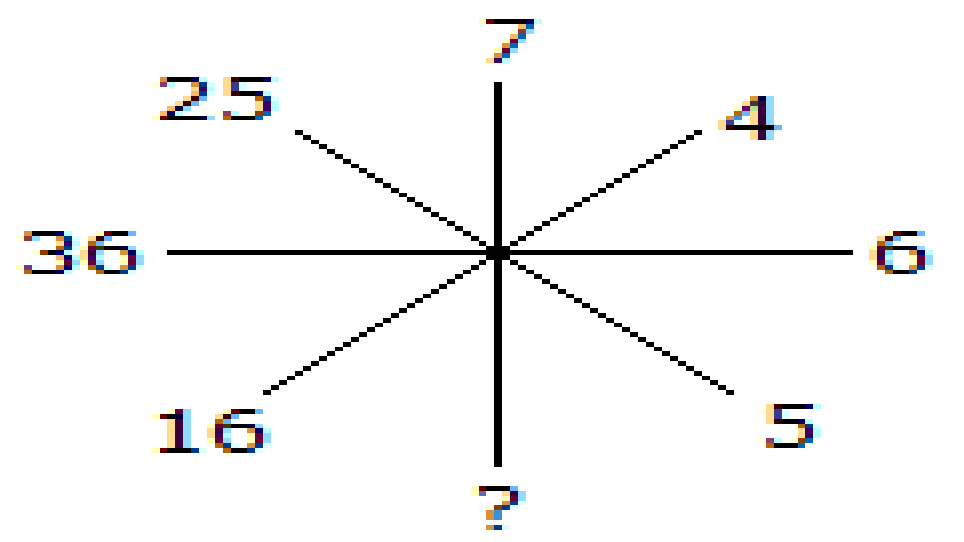

ক. 24 খ. 36 গ.49 ঘ. 54

E.

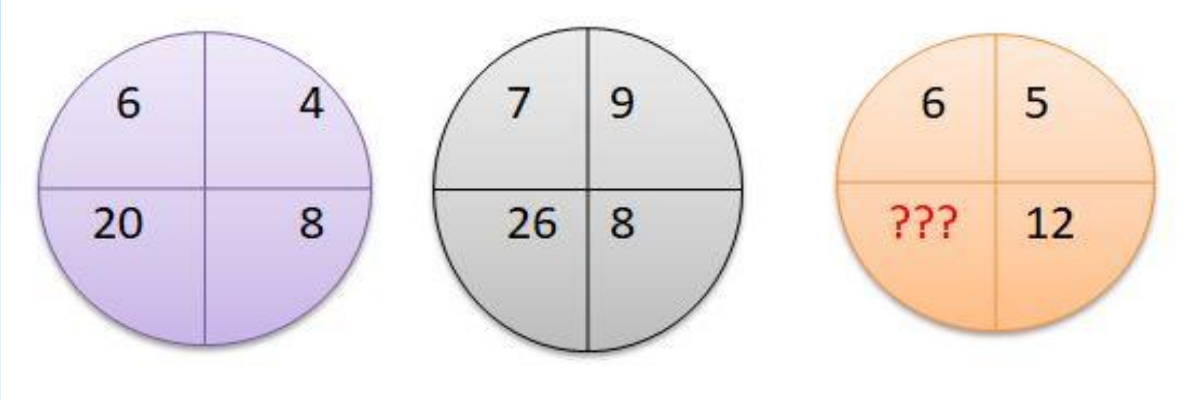

ক. 16 খ. 25 গ. 28 ঘ. 35

F.

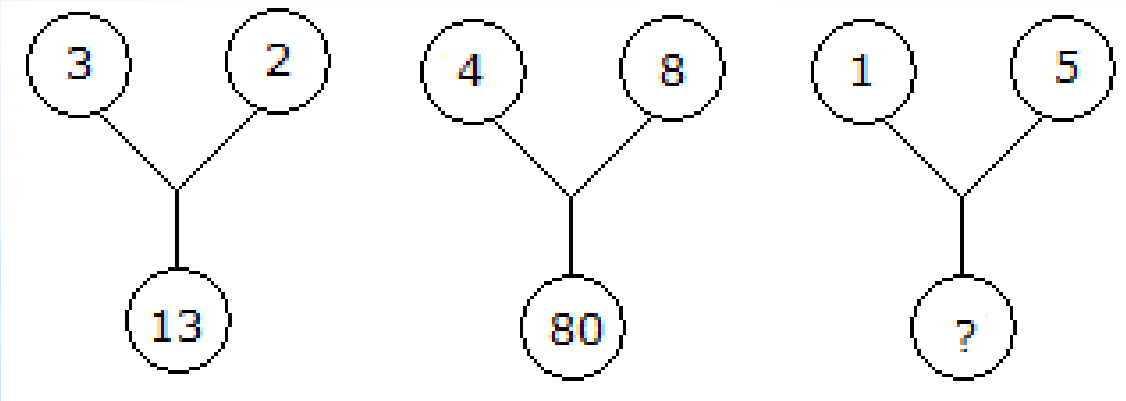

ক. 12 খ. 18 গ.26 ঘ. 32

G.

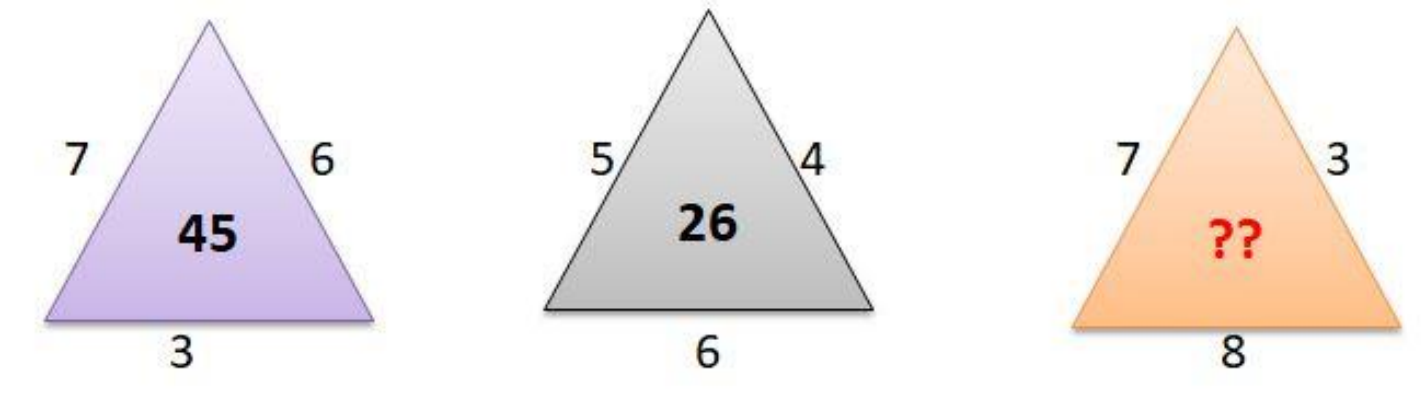

ক. 15 খ. 22 গ.29 ঘ. 33

H.

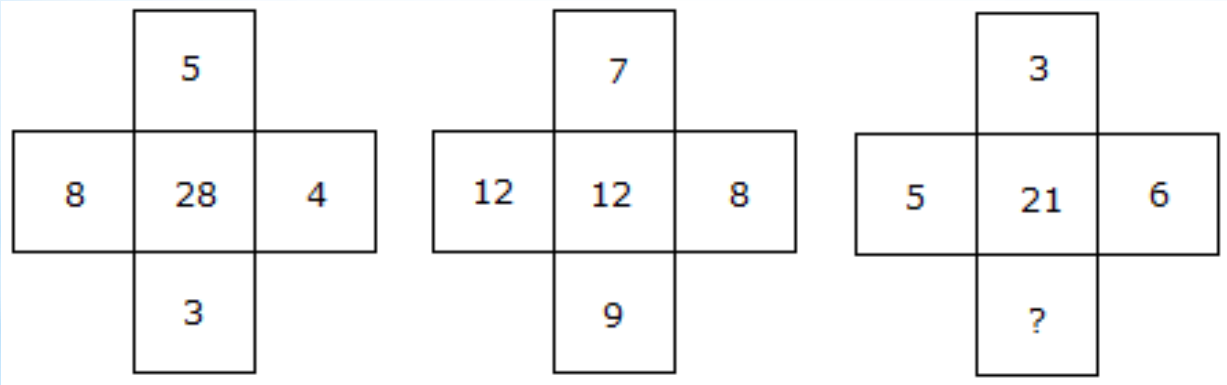

ক. -1 খ. 1 গ. 5 ঘ. 7

I.

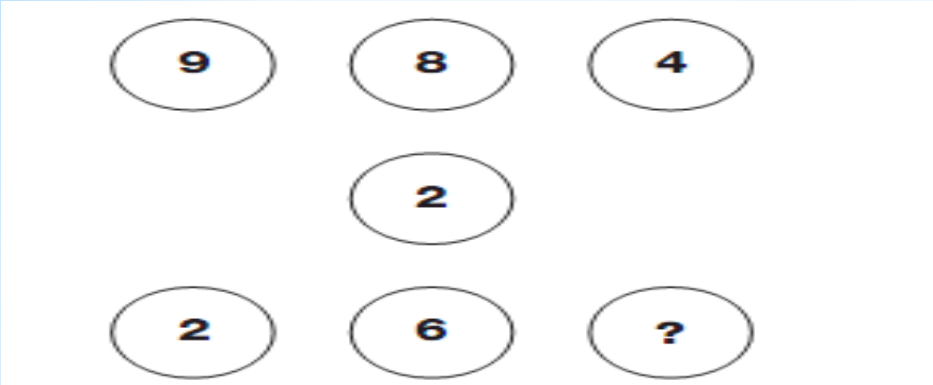

ক . 11 খ. 13 গ. 7 ঘ. 3

J.

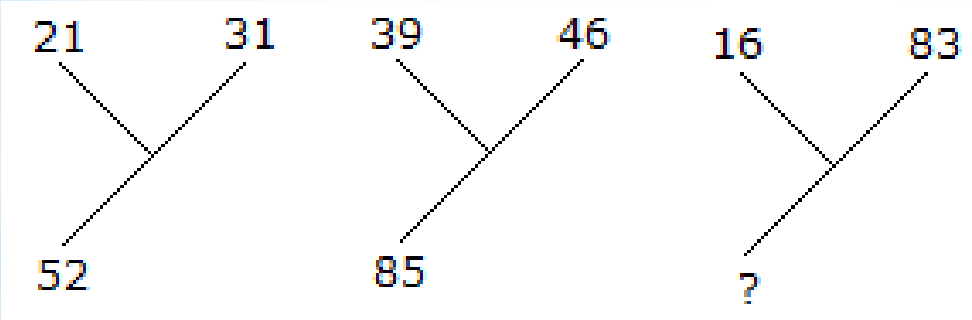

ক . 92 খ. 72 গ. 62 ঘ.99

k.

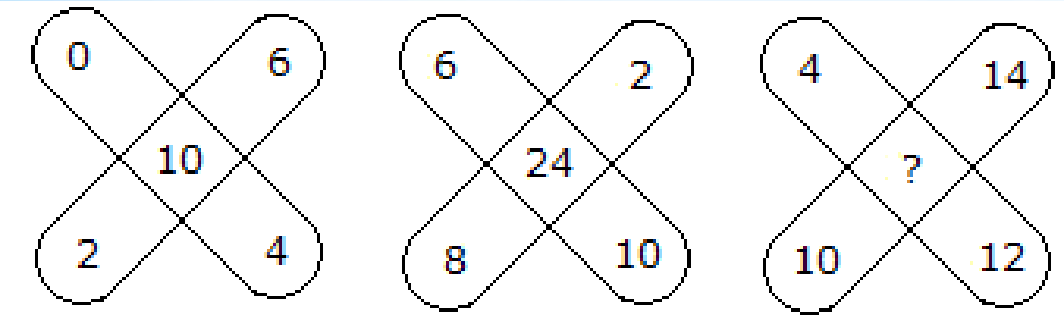

ক . 30 খ. 36 গ. 38 ঘ.48

L.

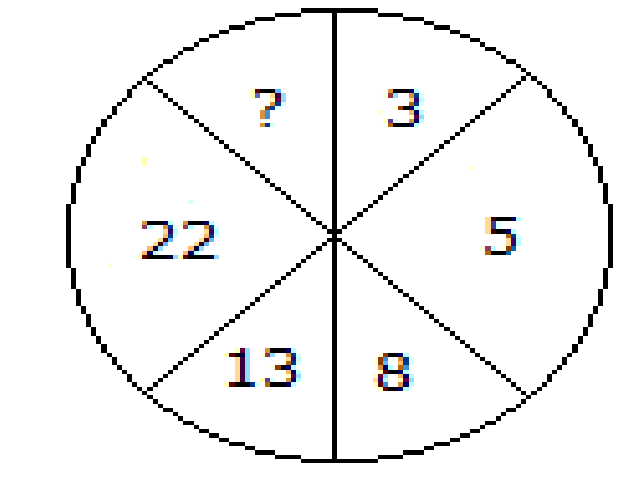

ক . 45 খ. 39 গ. 37 ঘ.29

M.

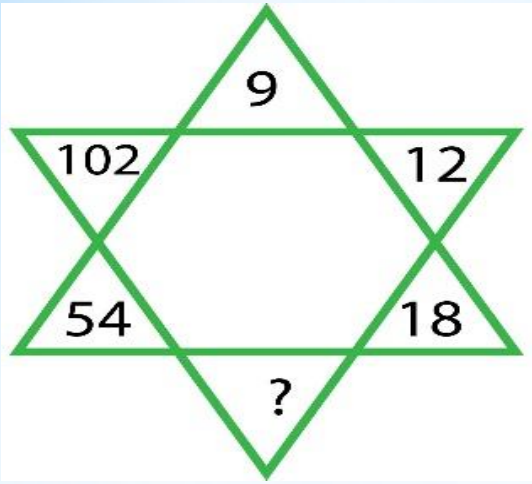

ক . 27 খ. 30 গ. 21 ঘ.45

N.

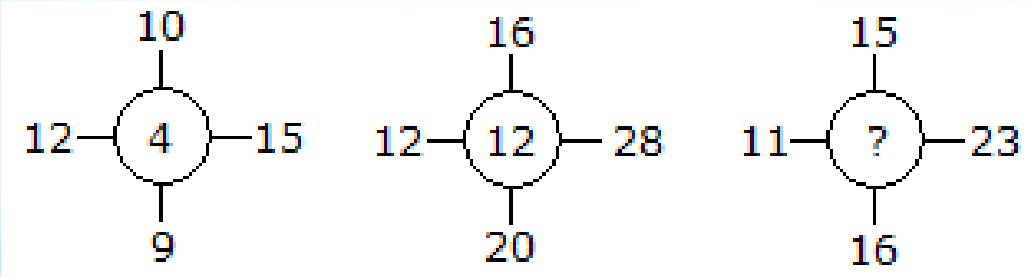

ক . 11 খ. 14 গ. 10 ঘ.12

০.

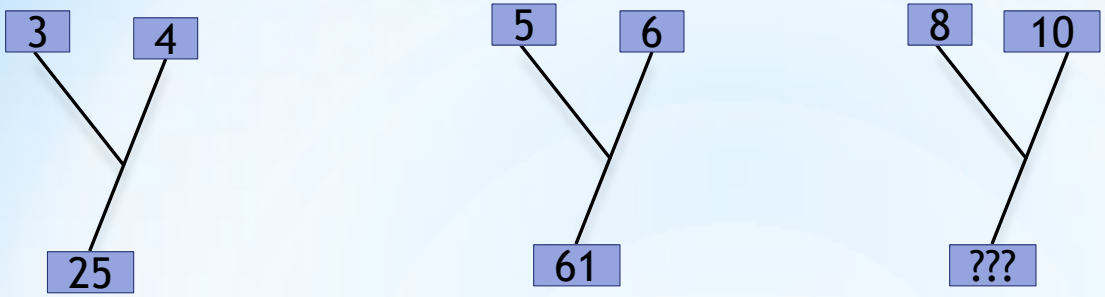

ক. 80 খ. 160 গ.161 ঘ. 165

ANY QUESTION

???

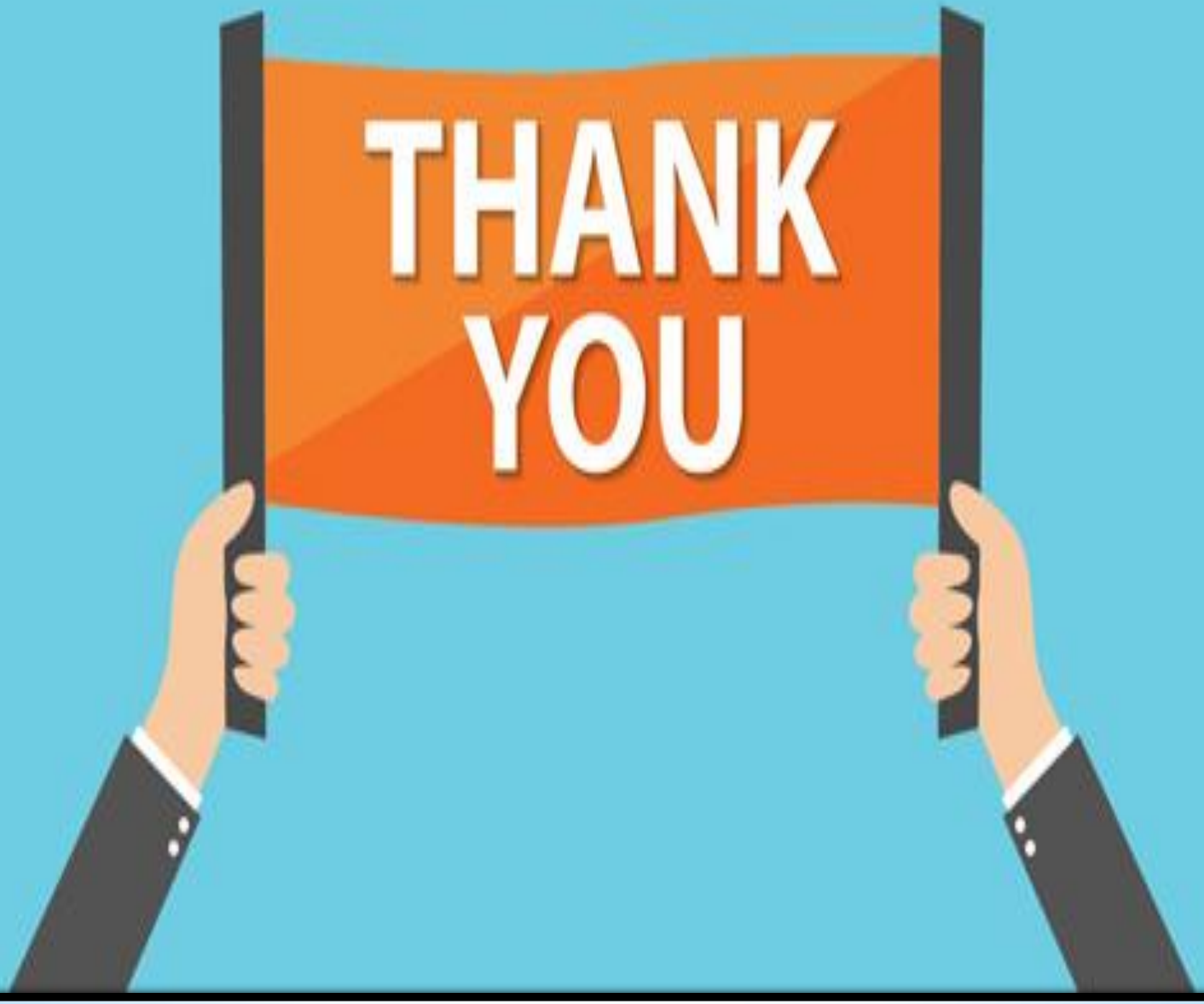
THANK
YOU